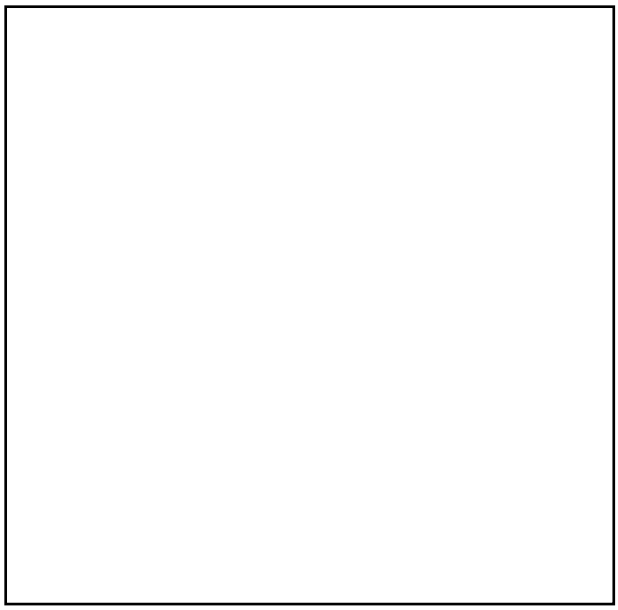

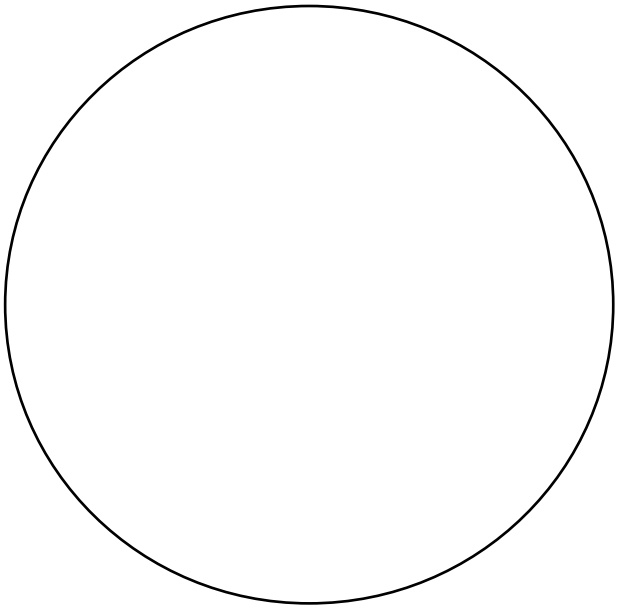

ZADANIE: Nazwij figurę geometryczną.

Podziel nazwę na sylaby.

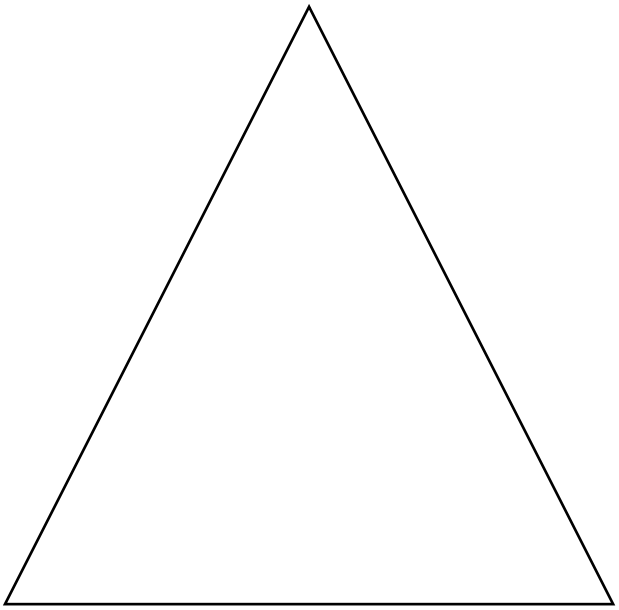

ZADANIE: Nazwij figurę geometryczną.

Podziel nazwę na sylaby.

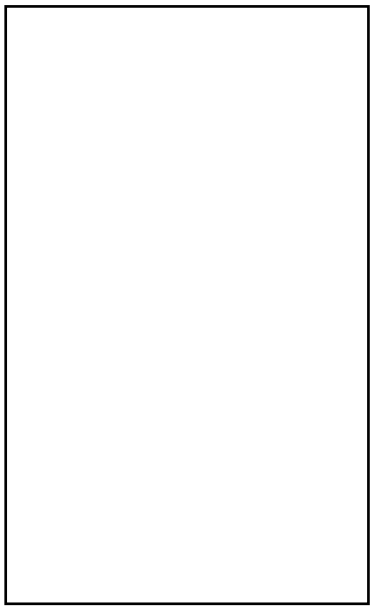

ZADANIE: Nazwij figurę geometryczną.

Podziel nazwę na sylaby.

ZADANIE: Nazwij figurę geometryczną.

Podziel nazwę na sylaby.